NO.

DATE

(1) せっかく図が用意されているので利用しましょう。

必要ならば，下の図は自由に用いてかまいません．

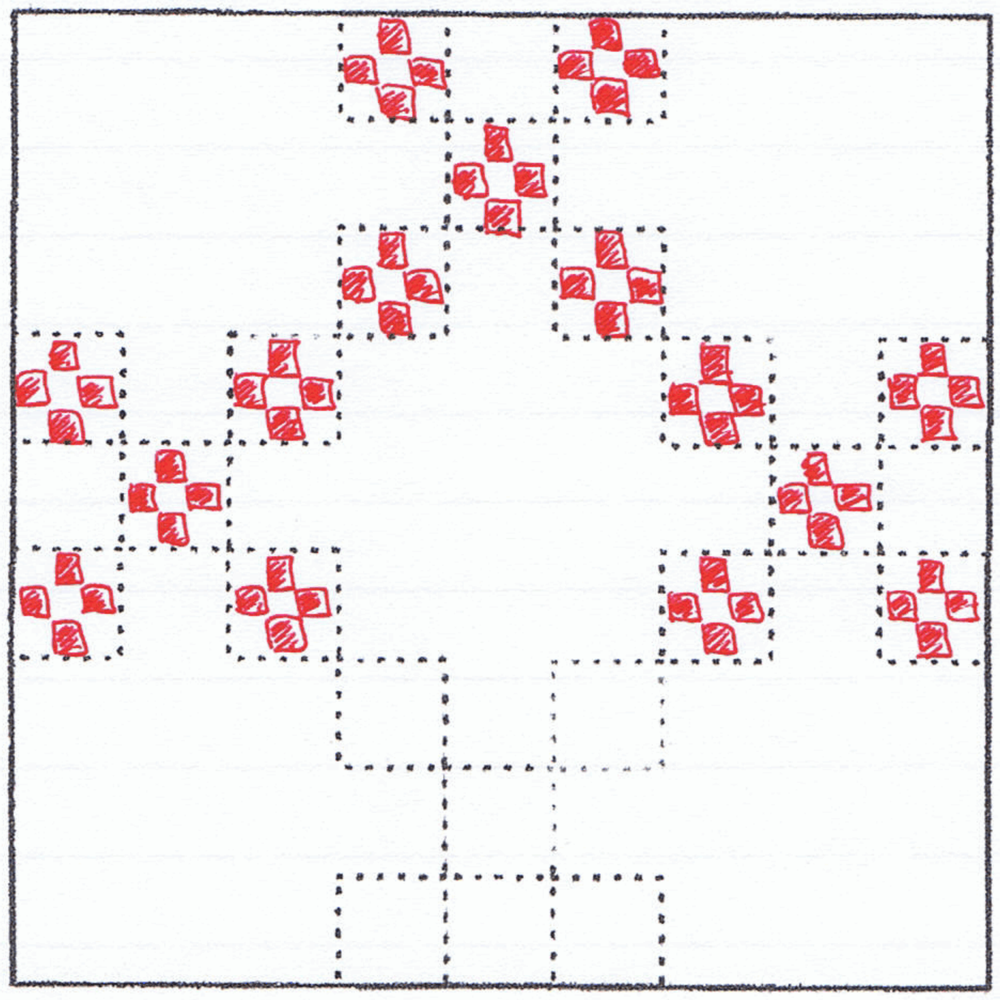

まあ、こんなにたくさん書かなくてもよいです(笑)

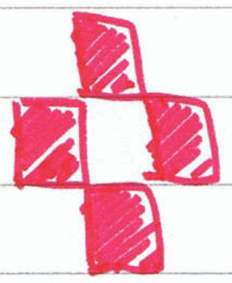

が20コあるのがわかるでしょう。

よって ■ はもちろん 4×20＝80コ。

そして 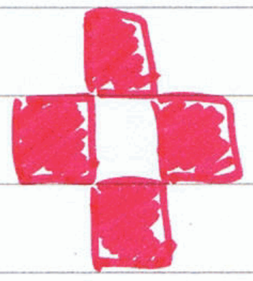 1コごとに中心に白い部分がありますね。これが20コ。

それ以外の白い部分は全てつながっていることに気づいて下さい！

よって 20＋1＝21コ となります。